© Τα δικαιώματα για τις φωτογραφίες έχει ο Alex Strekeisen και αναπαράγονται έπειτα από τη συγκατάθεσή του.

Ονοματεπώνυμο:
Α.Μ.:

ΟΡΥΚΤΟΛΟΓΙΑ ΙΙ

Εργασία για Εργαστήριο Νησοπυριτικών, Σωροπυριτικών και Μη πυριτικών ορυκτών

Ερωτήσεις

1.

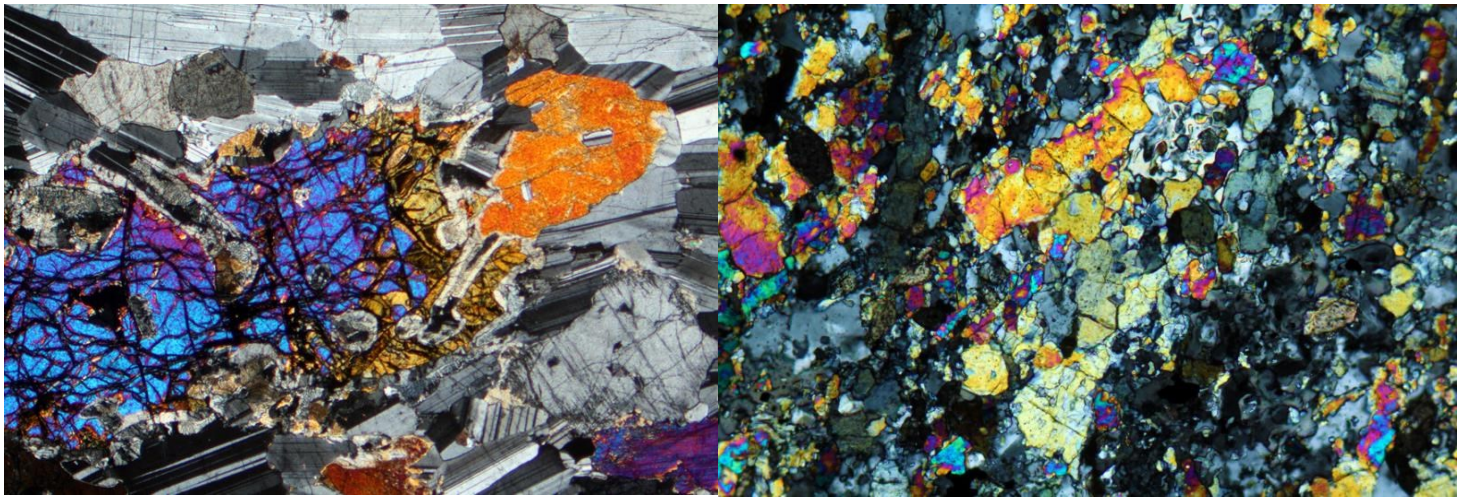

Ποια εικόνα ανταποκρίνεται σε ολιβίνη και ποια σε επίδοτο; Οι δύο εικόνες είναι στα κάθετα Nicols.

2.

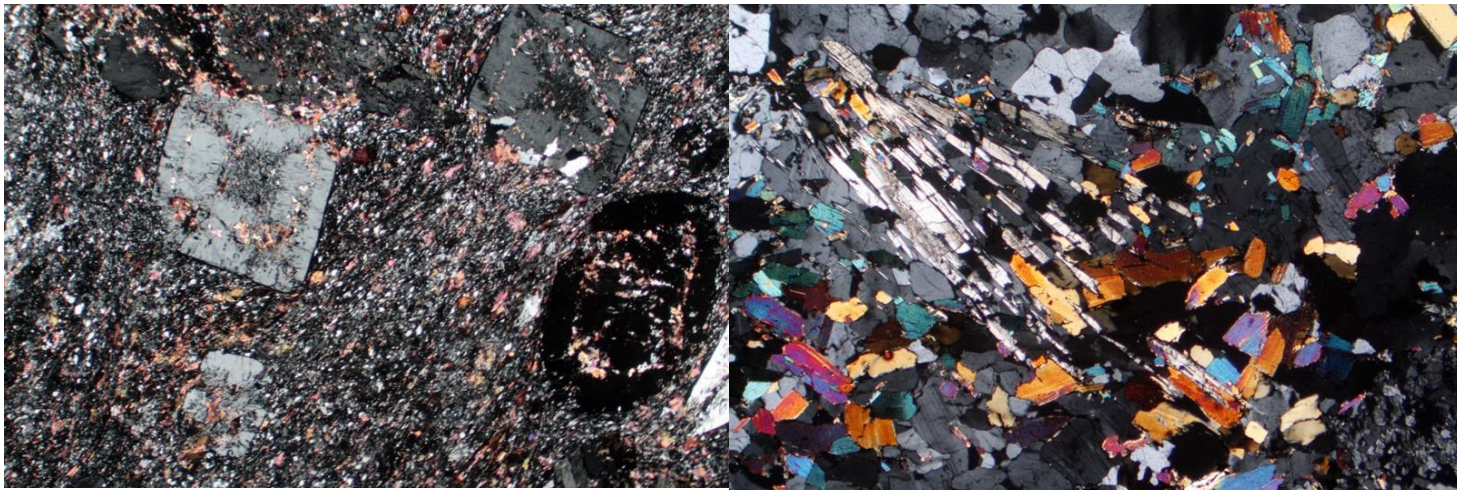

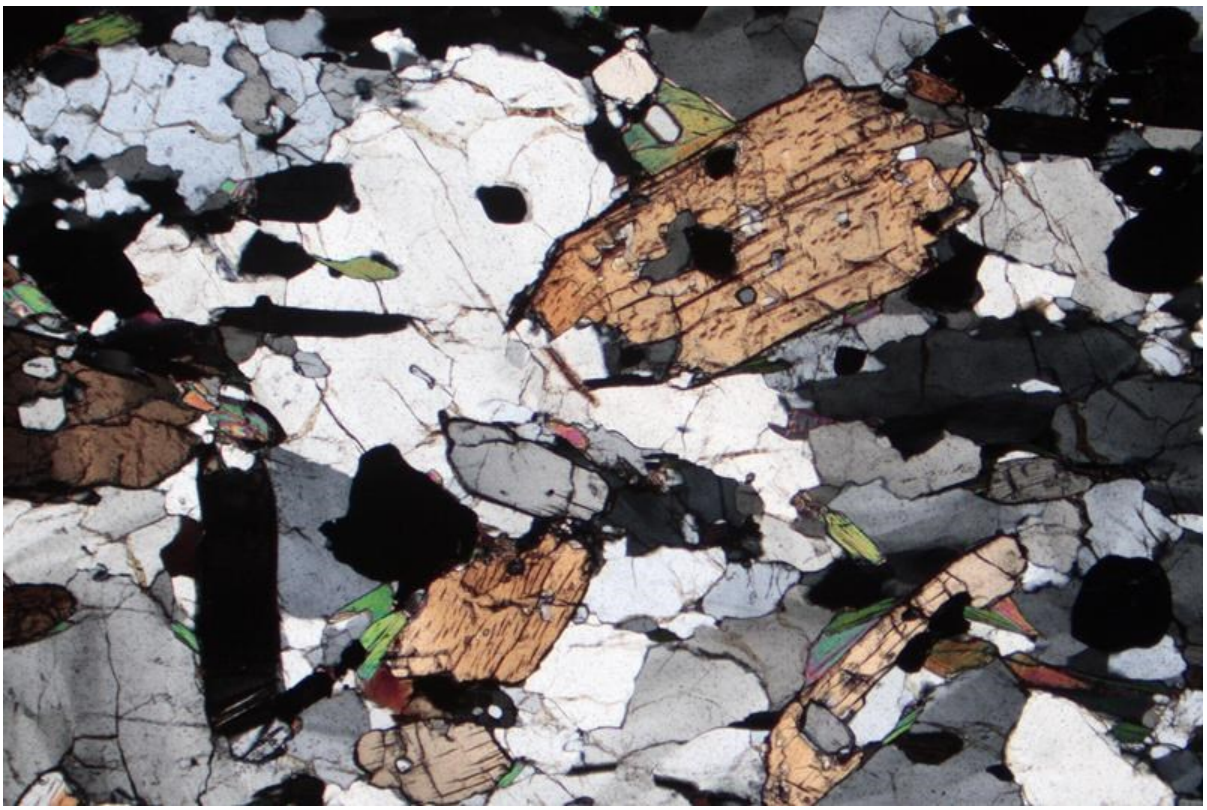

Ξεχωρίστε πιο πολύμορφο του Σιλλιμανίτη-Ανδαλουσίτη-Κυανίτη αναγνωρίζεται στις παρακάτω εικόνες στα διασταυρωμένα Nicols. Σε περίπτωση αναγνώρισης και άλλων ορυκτών μπορείτε να τα αναφέρετε.

3.

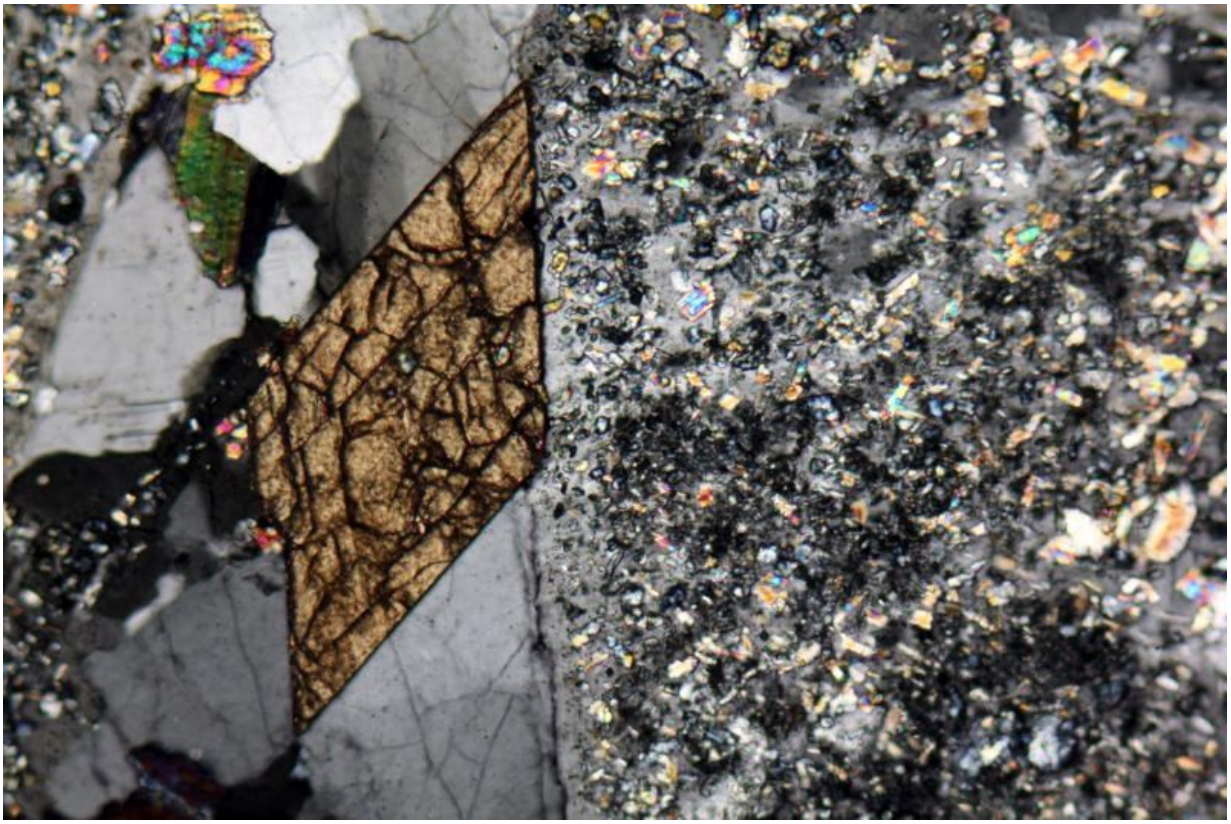

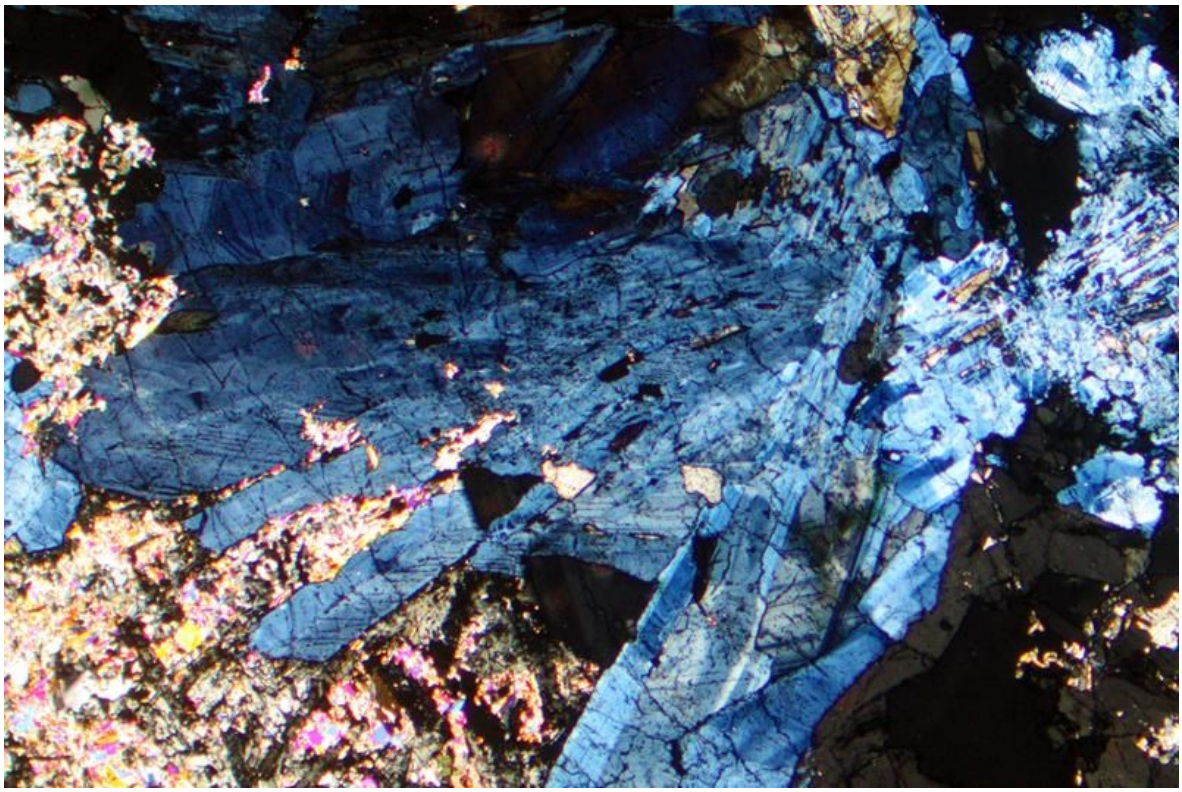

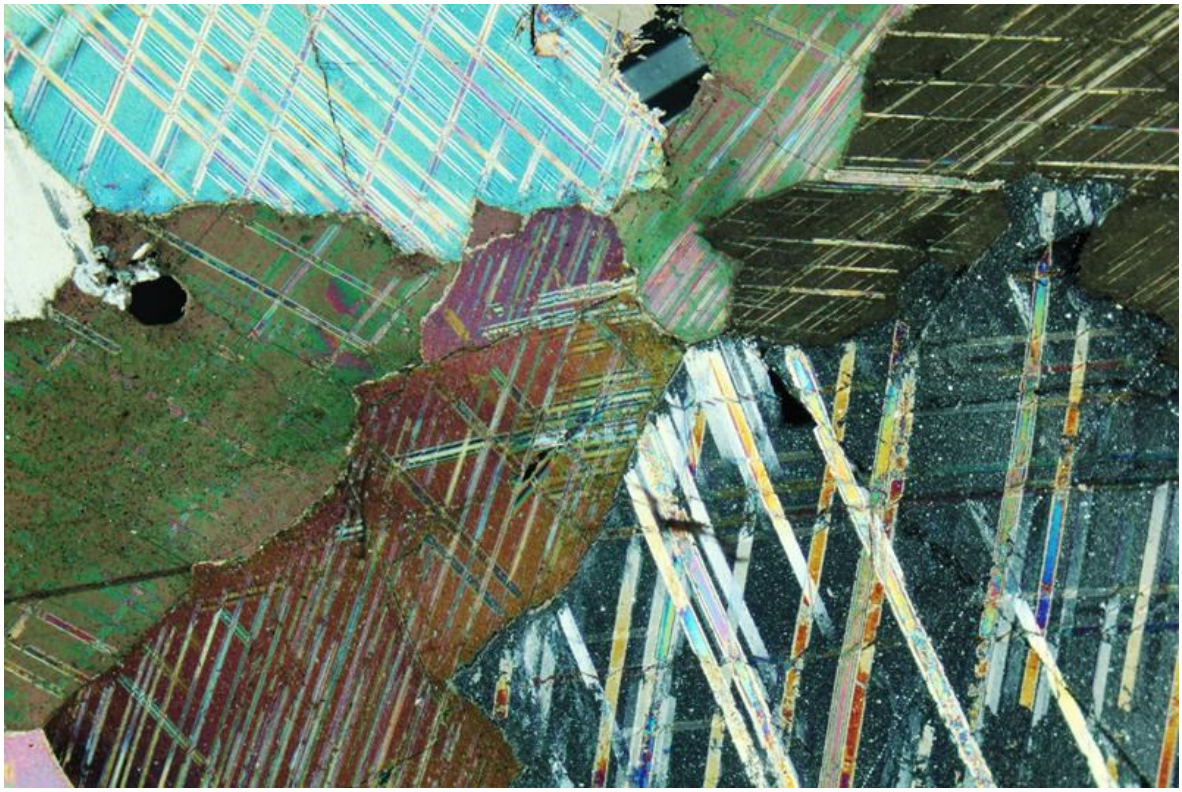

Αναγνωρίζετε τα παρακάτω ορυκτά; Σε τι διάταξη μικροσκοπίου δίνονται οι παρακάτω εικόνες;

4.

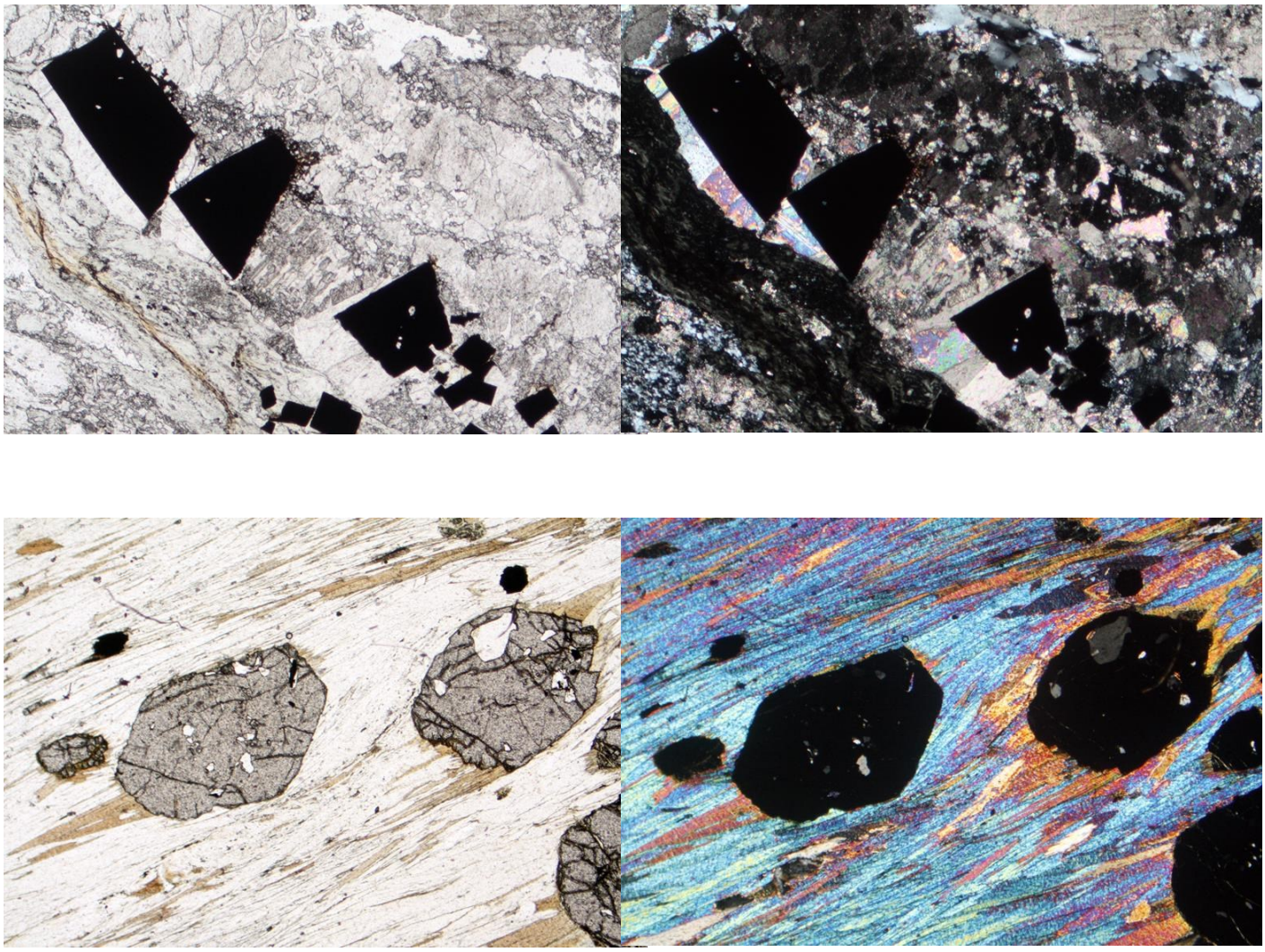

Διαχωρίστε το σετ του ισότροπου ορυκτού από το σετ του αδιαφανή.